Edukacja matematyczna – klasa II rząd 1

……..

1.

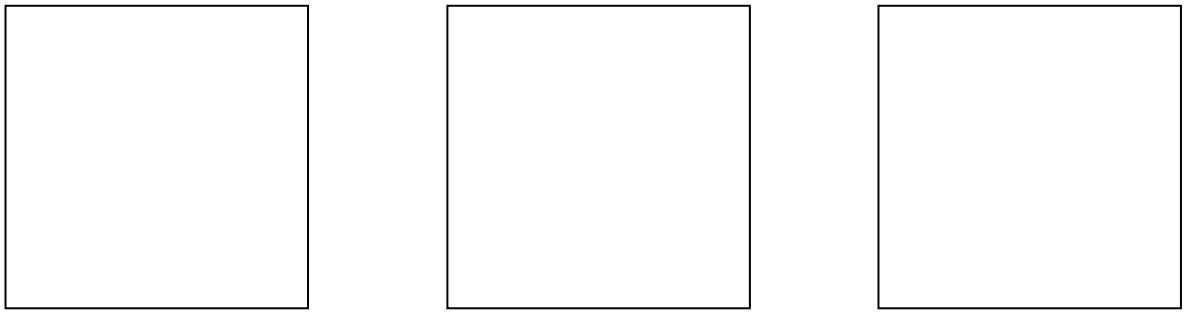

Narysuj w każdej kratce odpowiednią linię.

linia prosta linia krzywa linia łamana

2.

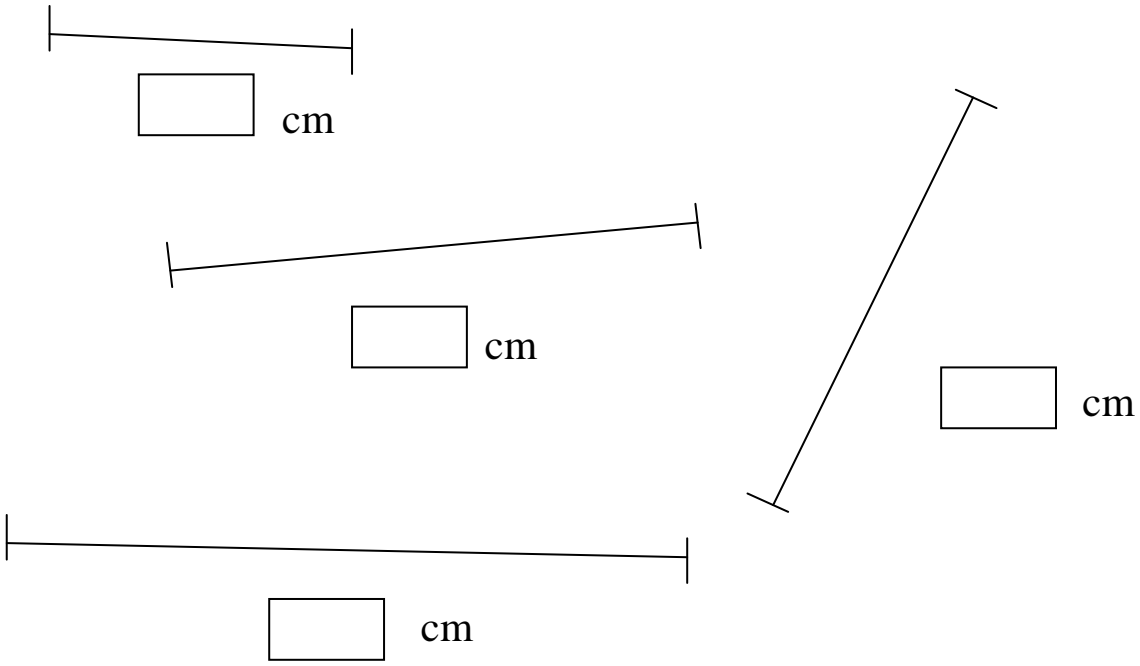

Zmierz odcinki i zapisz wynik pomiaru. Oznacz odcinki.

3.

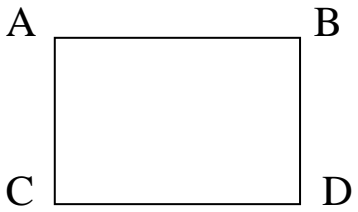

Napisz, ile widzisz odcinków.

……..

4. **Narysuj i oznacz odcinki o podanych długościach:**

AB - 10 cm,

BC - 5 cm

CD - 3 cm

5.

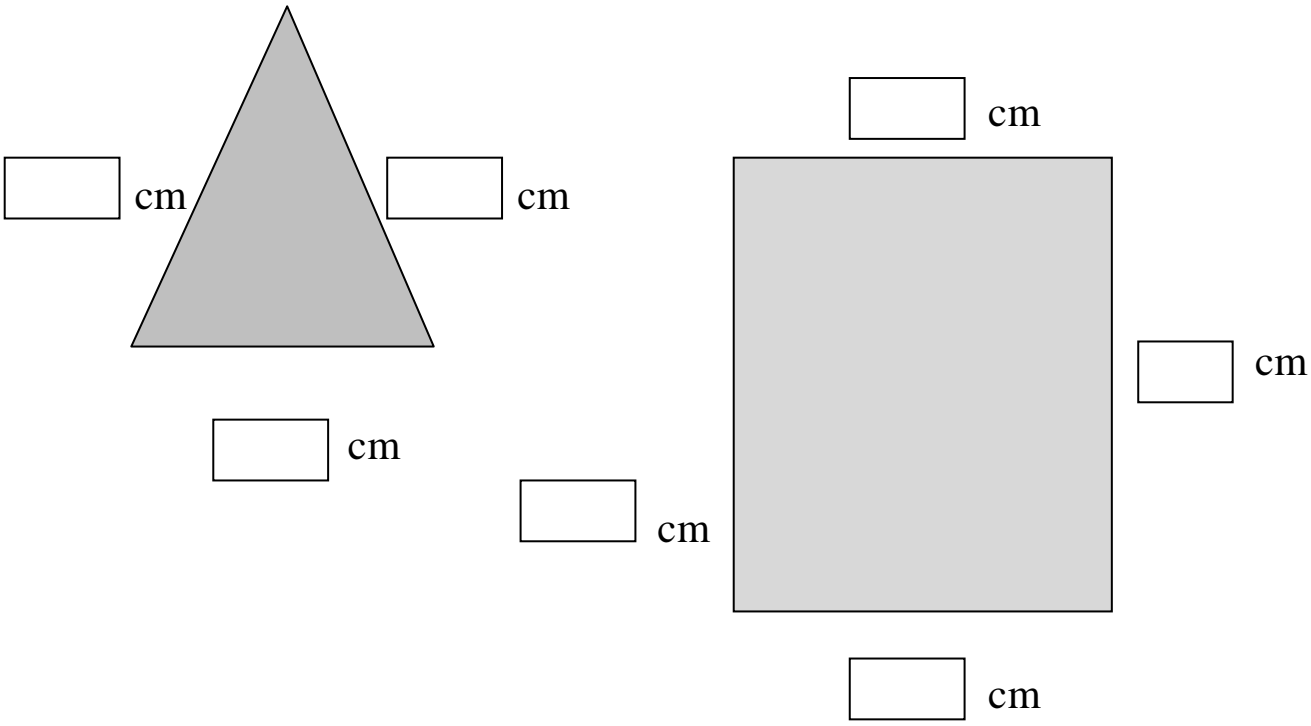

Zmierz wszystkie boki podanych figur i zapisz wynik pomiaru.

6. **Oblicz, jaką długość mają razem wszystkie boki prostokąta. Zapisz i wykonaj obliczenie. Uzupełnij odpowiedź.**

…….

Odpowiedź: Wszystkie boki prostokąta mają razem …… cm długości.

Edukacja matematyczna – klasa II rząd 2

……..

1. Narysuj w każdej kratce odpowiednią linię.

linia łamana	linia krzywa	linia prosta

2.

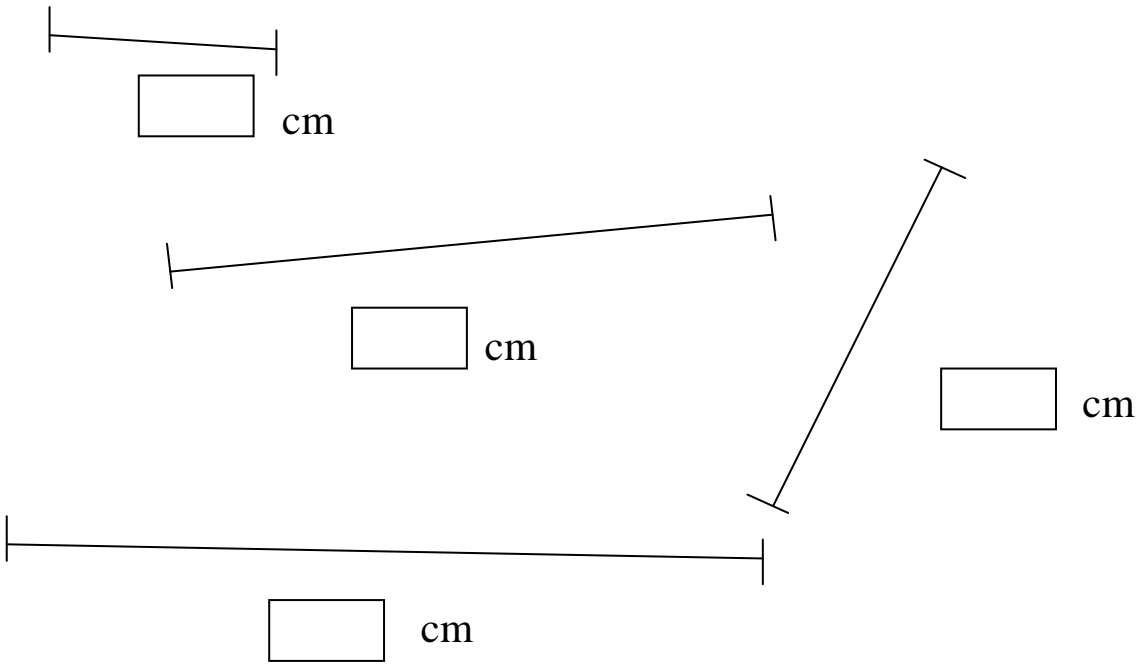

Zmierz odcinki i zapisz wynik pomiaru. Oznacz odcinki.

3.

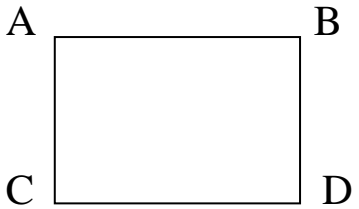

Napisz, ile widzisz odcinków.

……..

4. Narysuj i oznacz odcinki o podanych długościach:

AB - 9 cm,

BC - 4 cm

CD - 8 cm

5.

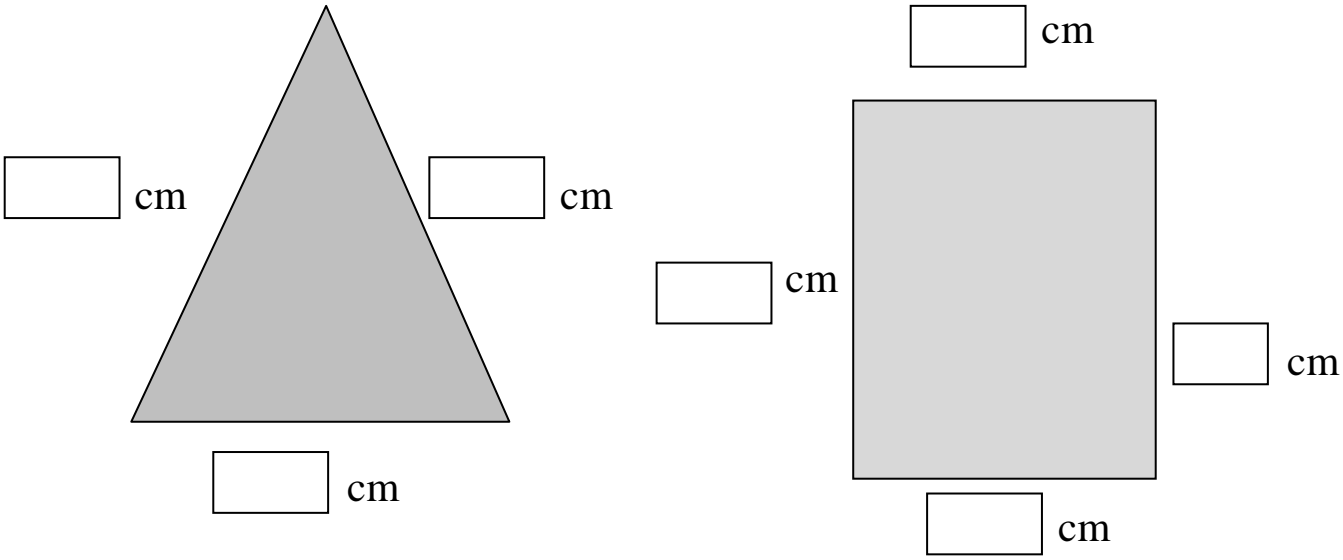

Zmierz wszystkie boki podanych figur i zapisz wynik pomiaru.

6. Oblicz, jaką długość mają razem wszystkie boki prostokąta. Zapisz i wykonaj obliczenie. Uzupełnij odpowiedź.

…….

Odpowiedź: Wszystkie boki prostokąta mają razem …… cm długości.