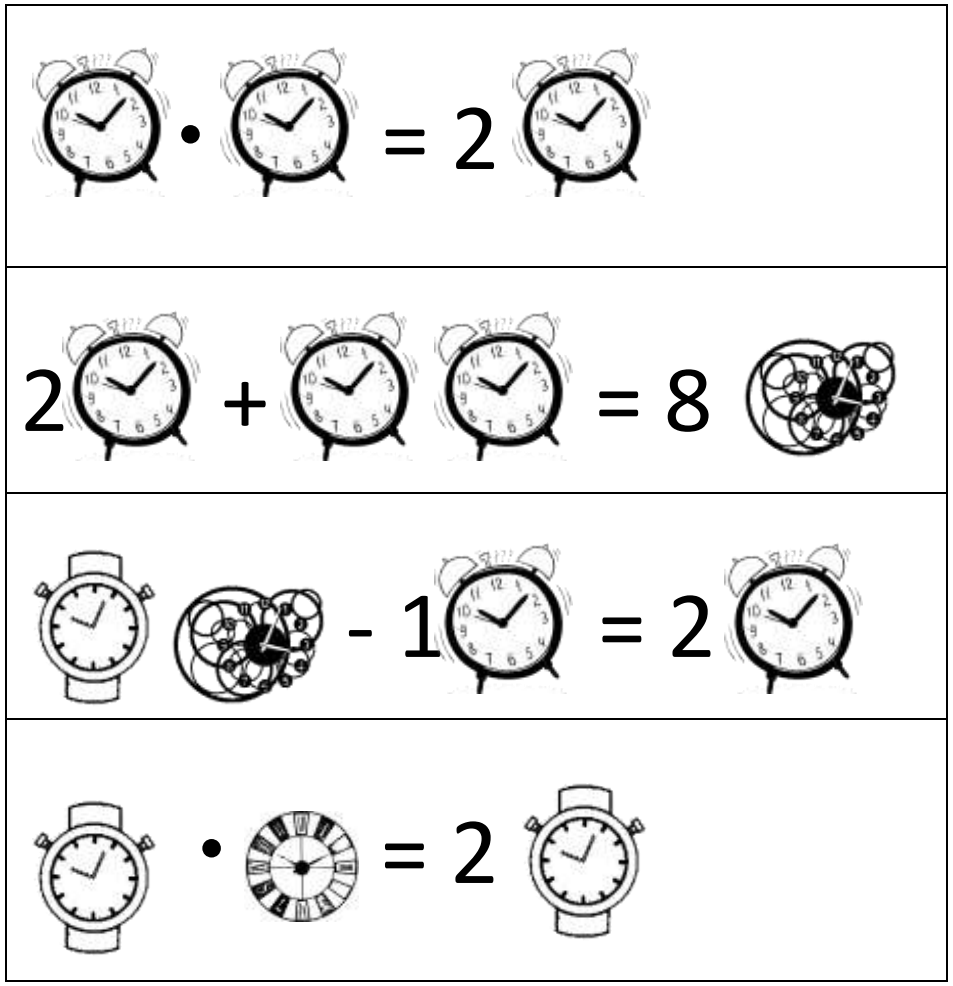

Jakie liczby ukryły się pod obrazkami:

Jakie liczby ukryły się pod obrazkami:

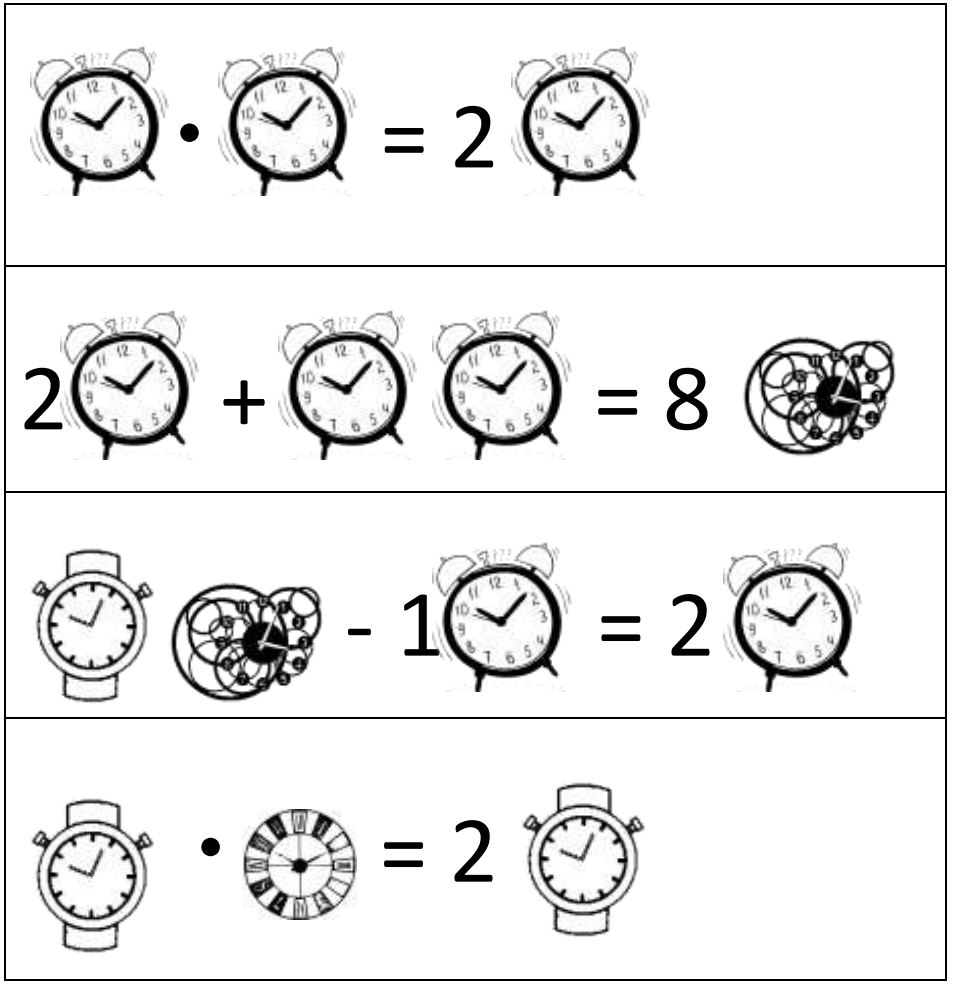